Seminar

2021/2022

Dispozitive şi circuite de microunde pentru radiocomunicații

Istoric

Laboratory

Laborator 1 DCMR (pdf, 1.24 MB, ro,)
Laborator 2 DCMR (pdf, 1.35 MB, ro,)
Laborator 3 DCMR (pdf, 2.11 MB, ro,)

Project/Design

Proiect DCMR 2019 (pdf, 122.41 KB, ro,)
Exemplu Proiect 2018 (valid si 2019) (pdf, 2.4 MB, ro,)
Selection guides 2010 (zip, 4.17 MB, en,)
Selection guides 2019 (zip, 3.2 MB, en,)

Other data

Factorul "Andrei" (pdf, 15.85 MB, ro,)

Previous years

2018-2019 | 2017-2018 | 2016-2017 | 2015-2016 | 2014-2015 | More years...

Server-ul "rf-opto" pastreaza istoricul materialelor pentru anii anteriori
Alegeti anul recent corespunzator pentru vizualizare sau "More years" pentru a afisa mai multi ani din istoric

Copyright © 2006 - 2020 rf-opto, Rea
Grafica RF Tech cu sectiuni realizate de

Istoric 2009 - 2021

Previous years

2018-2019 | 2017-2018 | 2016-2017 | 2015-2016 | 2014-2015 | 2013-2014 | 2012-20

Microwave Devices and Circuits for Radiocommunications (English)

Course: MDCR (2018-2019)

Course Coordinator: Assoc.P. Dr. Radu-Florin Damian
Code: EDOS412T
Discipline Type: DOS; Alternative, Specialty
Credits: 4
Enrollment Year: 4, **Sem.** 7

Activities

Course: Instructor: Assoc.P. Dr. Radu-Florin Damian, 2 Hours/Week, Specializatio
Laboratory: Instructor: Assoc.P. Dr. Radu-Florin Damian, 1 Hours/Week, Group, T

Evaluation

Type: **Exam**

A: 50%, (Test/Colloquium)
B: 25%, (Seminary/Laboratory/Project Activity)
D: 25%, (Homework/Specialty papers)

Grades

16-2017 | 2015-2016 | 2014-2015 | 2013-2014 | 2012-2013 | 2011-2012 | 2010-2011 | 2009-201

cuits for Radiocommunications

eek, Specialization Section, Timetable:
Hours/Week, Half Group, Timetable:

Subiecte si rezolvari

- 2009 – 2020
  - in fiecare an 1-2 seturi (~50) de probleme
  - rezolvari numerice

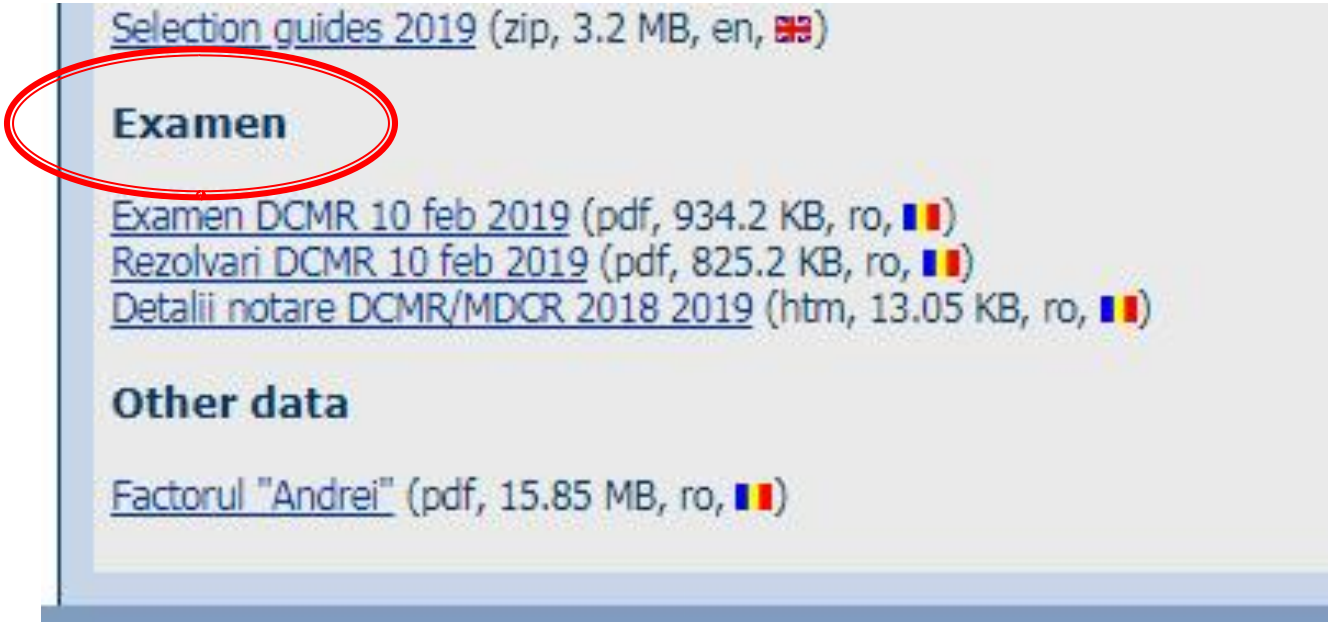

Problema 1

- Dacă impedanța este 50.2Ω + j·46.2Ω, calculați admitanța normalizată. **(1p)**
- Dacă impedanța este 63.1Ω + j·51.7Ω, calculați admitanța normalizată. **(1p)**
- Dacă impedanța este 66.6Ω – j·67.2Ω, calculați admitanța normalizată. **(1p)**
- Dacă impedanța este 42.5Ω + j·45.3Ω, calculați admitanța normalizată. **(1p)**

Examen 2015/2016

- 6 probleme
  - P1 – 1p
  - P2 – 2p
  - P3 – 2p
  - P4 – 2p
  - P5a – 4p
  - P5b – 4.5p
- Total: 15.5p
- Maxim: 7.6p
- Minim: 0.0÷0.5p

Examen 2016/2017

- 5 probleme
  - P1 – 1p+1p
  - P2 – 1p
  - P3 – 1p+1p
  - P4 – 1p+1p
  - P5 – 5p
- Total: 12p
- Maxim: 5.35p
- Minim: 0.0÷0.35p
- Bonus: 0-4.25p

Examen 2020/2021

- 5 probleme
  - P1 – 1p+1p
  - P2 – 1.5p+0.5p
  - P3 – 2p+1p
  - P4 – 1p
  - P5 – 4p
- Total: 12p
- Maxim: 9.5p
- Minim: 0.0÷0.5p
- Bonus: 0-7.25p

Important 1

Examen

- Operatii cu numere complexe!
- $z = a + j \cdot b$; $\mathbf{j^2 = -1}$

Reprezentare polara

- Formula lui Euler

$$e^{j\cdot x} = \cos x + j\cdot \sin x; \forall x \in R$$

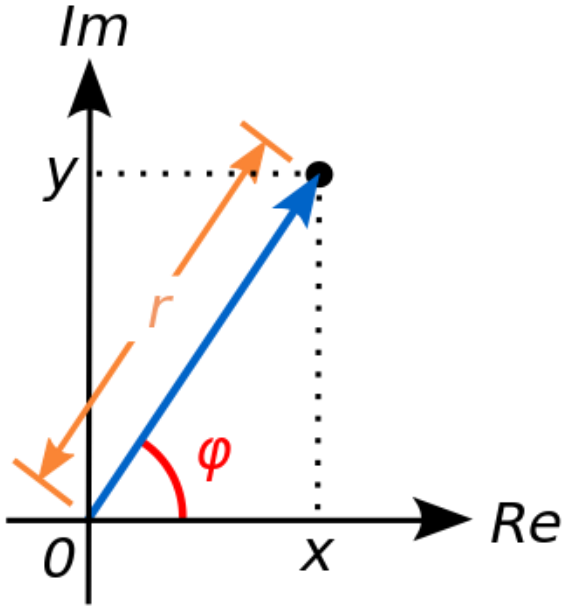

- Reprezentare polara

$$z = a + j\cdot b = |z|\cdot e^{j\cdot\varphi}$$

$$z = a + j\cdot b = |z|\cdot(\cos\varphi + j\cdot\sin\varphi)$$

$$z^n = \left(|z|\cdot e^{j\cdot\varphi}\right)^n = |z|^n\cdot e^{j\cdot n\cdot\varphi} = |z|^n\cdot\left[\cos(n\cdot\varphi) + j\cdot\sin(n\cdot\varphi)\right]$$

$$\sqrt{z} = \left(|z|\cdot e^{j\cdot\varphi}\right)^{1/2} = \sqrt{|z|}\cdot e^{j\cdot\frac{\varphi}{2}} = \sqrt{|z|}\cdot\left(\cos\frac{\varphi}{2} + j\cdot\sin\frac{\varphi}{2}\right)$$

$$z\cdot w = |z|\cdot e^{j\cdot\varphi}\cdot|w|\cdot e^{j\cdot\theta} = |z|\cdot|w|\cdot e^{j\cdot(\varphi+\theta)} = |z|\cdot|w|\cdot\left[\cos(\varphi+\theta) + j\cdot\sin(\varphi+\theta)\right]$$

$$z/w = \frac{|z|\cdot e^{j\cdot\varphi}}{|w|\cdot e^{j\cdot\theta}} = \frac{|z|}{|w|}\cdot e^{j\cdot\varphi}\cdot e^{-j\cdot\theta} = \frac{|z|}{|w|}\cdot e^{j\cdot(\varphi-\theta)} = \frac{|z|}{|w|}\cdot\left[\cos(\varphi-\theta) + j\cdot\sin(\varphi-\theta)\right]$$

Reprezentare polara

- **Atentie la reprezentarea unghiurilor!!**
  - unitate de masura standard – radiani
  - unitate de masura traditionala in microunde – **grade format zecimal** (55.89°)

$$\varphi[°] = 180° \cdot \frac{\varphi[rad]}{\pi}$$

$$\varphi[rad] = \pi \cdot \frac{\varphi[°]}{180°}$$

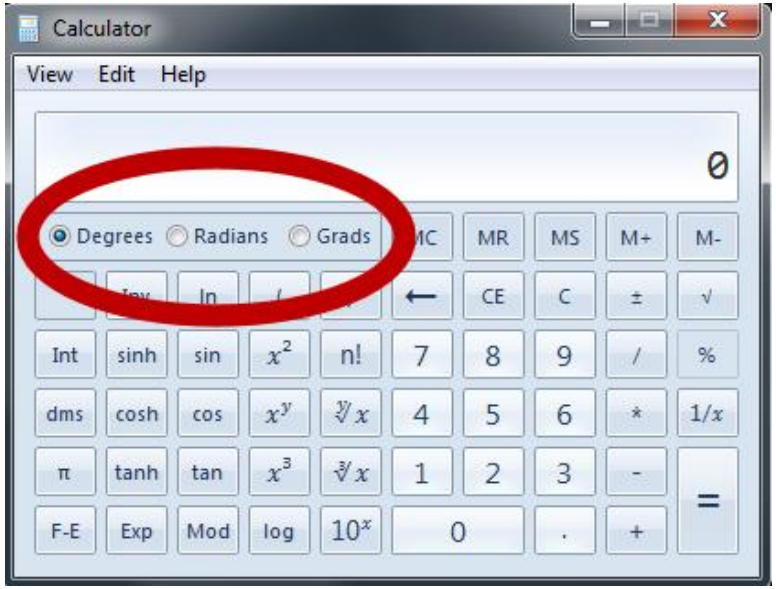

Diagrama Smith

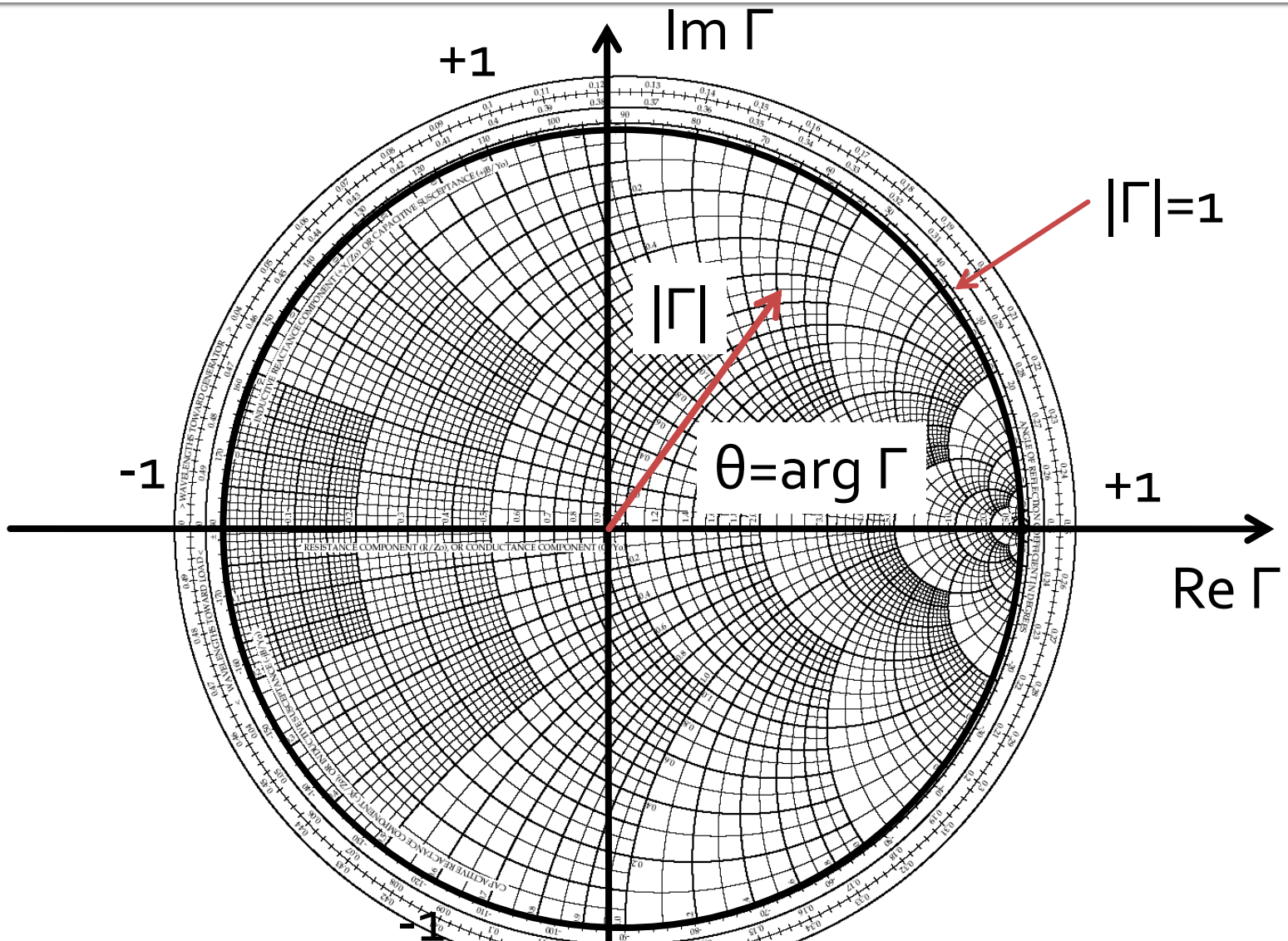

Diagrama Smith

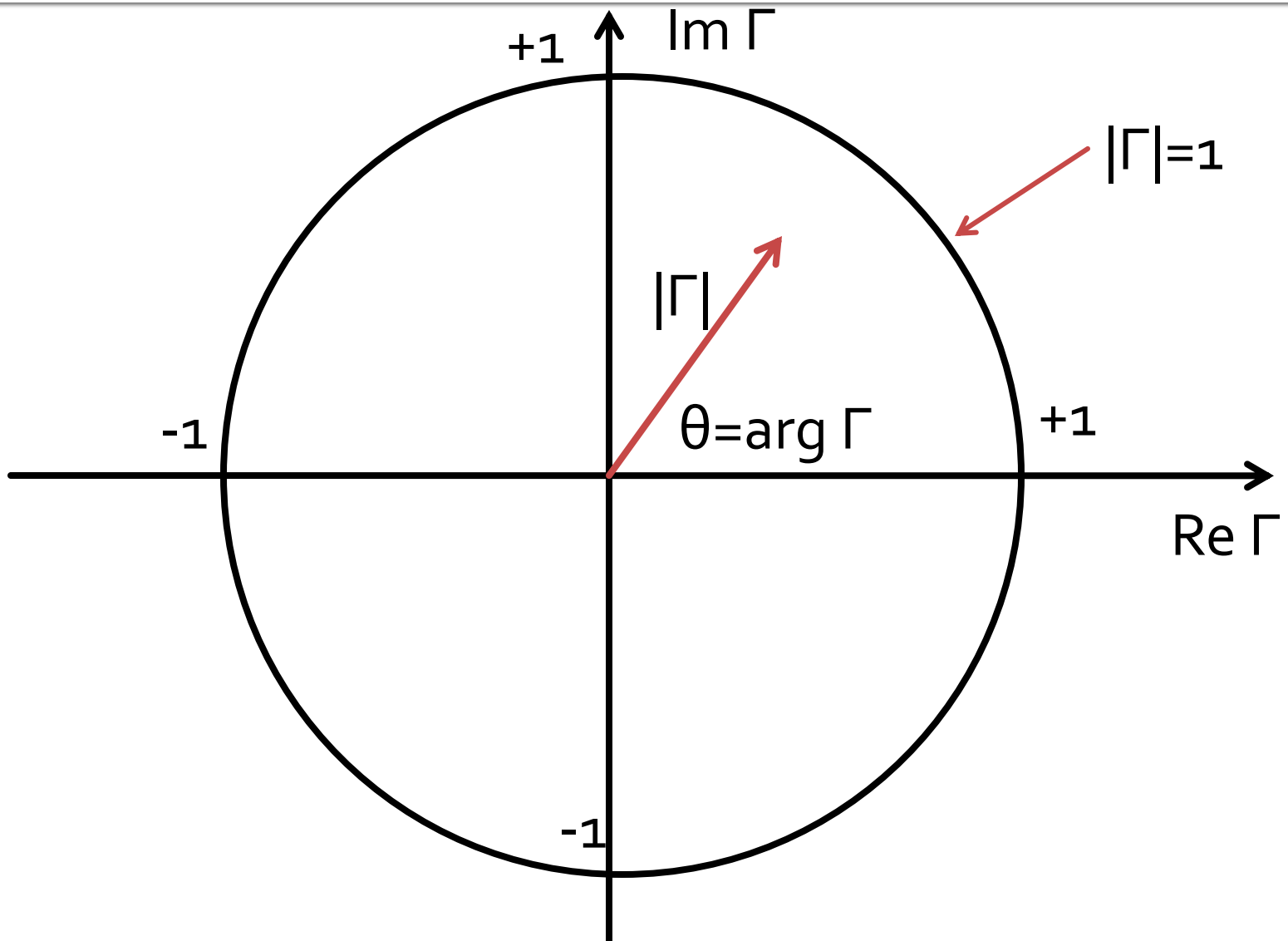

Important 2

Reprezentare logaritmică

$dB = 10 \cdot \log_{10} (P_2 / P_1)$

0 dB	= 1
+ 0.1 dB	= 1.023 (+2.3%)
+ 3 dB	= 2
+ 5 dB	= 3
+ 10 dB	= 10
-3 dB	= 0.5
-10 dB	= 0.1
-20 dB	= 0.01
-30 dB	= 0.001

$dBm = 10 \cdot \log_{10} (P / 1\ mW)$

0 dBm	= 1 mW
3 dBm	= 2 mW
5 dBm	= 3 mW
10 dBm	= 10 mW
20 dBm	= 100 mW
-3 dBm	= 0.5 mW
-10 dBm	= 100 μW
-30 dBm	= 1 μW
-60 dBm	= 1 nW

[dBm] + [dB] = [dBm]

[dBm/Hz] + [dB] = [dBm/Hz]

[x] + [dB] = [x]

Important 3

Caz 1, Shunt Stub

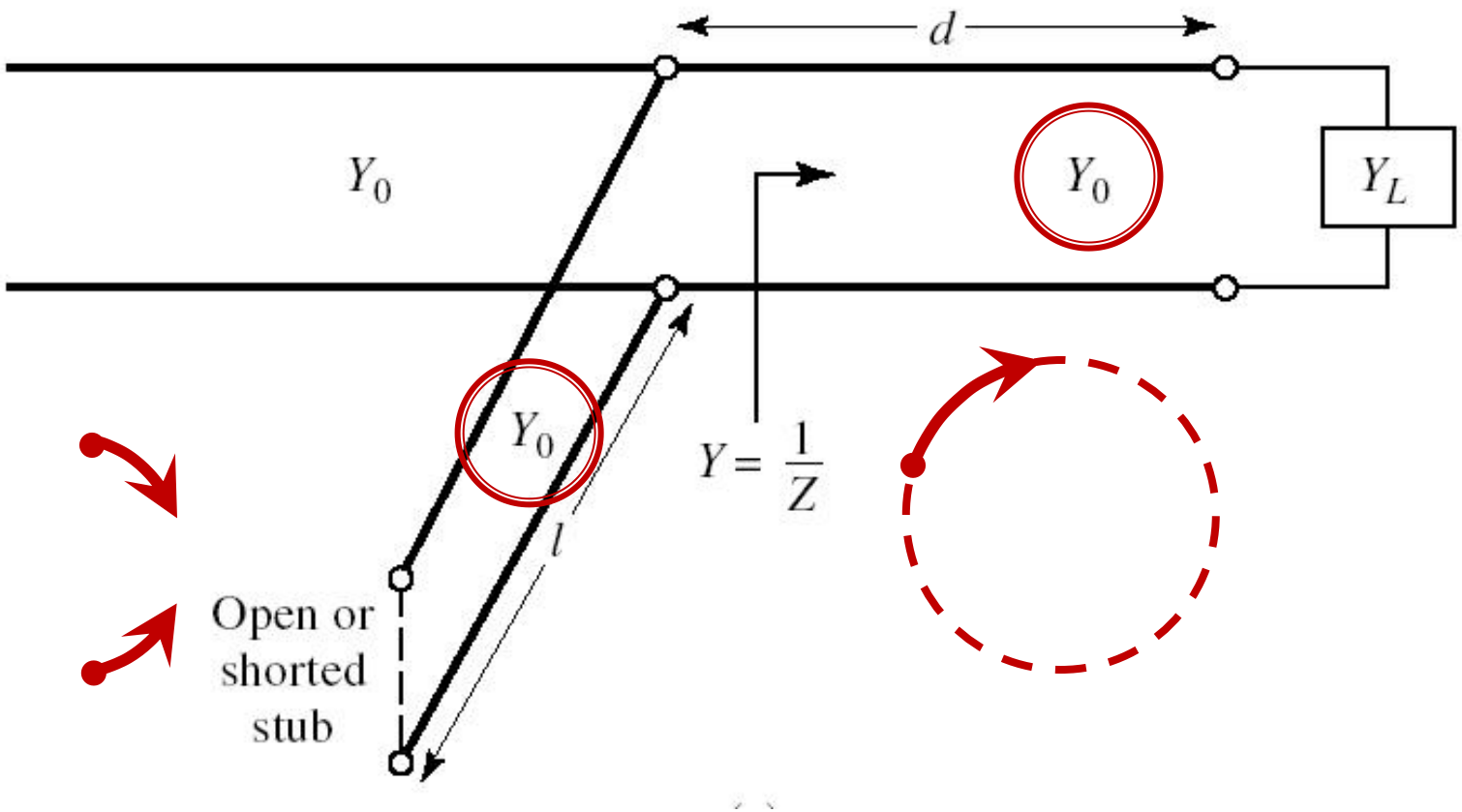

- Shunt Stub (sectiune de linie in paralel)

Calcul analitic (calcul efectiv)

$$\boxed{\cos(\varphi+2\theta)=-|\Gamma_S|}$$

$$\boxed{\theta_{sp}=\beta\cdot l=\tan^{-1}\frac{\mp 2\cdot|\Gamma_S|}{\sqrt{1-|\Gamma_S|^2}}}$$

$$\Gamma_S=0.593\angle 46.85^\circ$$

$$|\Gamma_S|=0.593;\quad \varphi=46.85^\circ \qquad \cos(\varphi+2\theta)=-0.593 \Rightarrow (\varphi+2\theta)=\pm 126.35^\circ$$

- **Semnul** (+/-) solutiei alese la ecuatia **liniei serie** impune **semnul** solutiei utilizate la ecuatia **stub-ului paralel**

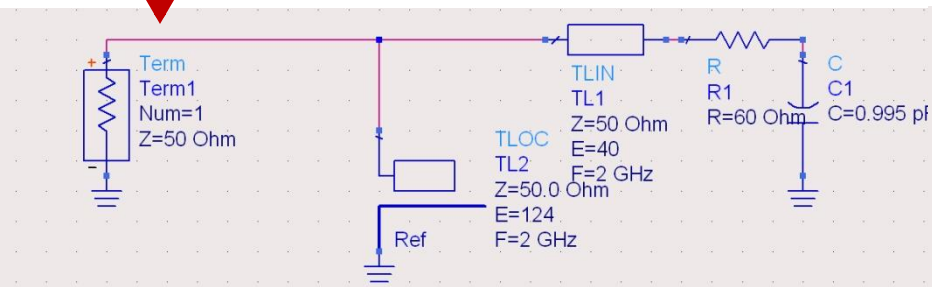

  - **solutia "cu +"**

    $$(46.85^\circ+2\theta)=+126.35^\circ \qquad \theta=+39.7^\circ \qquad \operatorname{Im} y_S=\frac{-2\cdot|\Gamma_S|}{\sqrt{1-|\Gamma_S|^2}}=-1.472$$

    $$\theta_{sp}=\tan^{-1}(\operatorname{Im} y_S)=-55.8^\circ(+180^\circ)\rightarrow\theta_{sp}=124.2^\circ$$

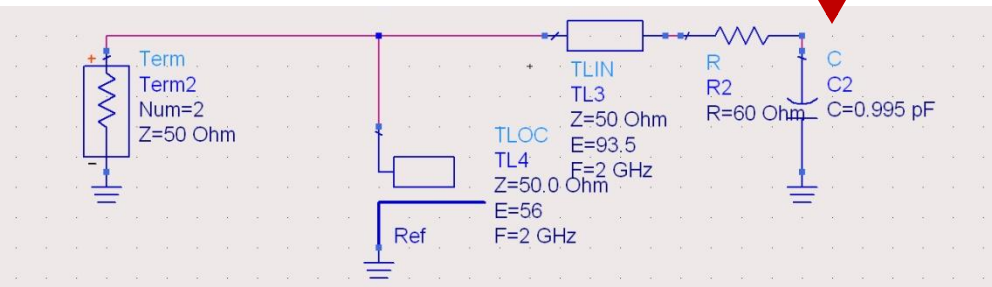

  - **solutia "cu -"**

    $$(46.85^\circ+2\theta)=-126.35^\circ \qquad \theta=-86.6^\circ(+180^\circ)\rightarrow\theta=93.4^\circ$$

    $$\operatorname{Im} y_S=\frac{+2\cdot|\Gamma_S|}{\sqrt{1-|\Gamma_S|^2}}=+1.472 \qquad \theta_{sp}=\tan^{-1}(\operatorname{Im} y_S)=55.8^\circ$$

Calcul analitic (calcul efectiv)

$$(\varphi+2\theta)=\begin{cases}+126.35^\circ\\-126.35^\circ\end{cases}\quad \theta=\begin{cases}39.7^\circ\\93.4^\circ\end{cases}\quad \mathrm{Im}[y_S(\theta)]=\begin{cases}-1.472\\+1.472\end{cases}\quad \theta_{sp}=\begin{cases}-55.8^\circ+180^\circ=124.2^\circ\\+55.8^\circ\end{cases}$$

- Se alege **una** din cele doua solutii posibile
- **Semnul** (+/-) solutiei alese la **prima** ecuatie impune **semnul** solutiei utilizate la a **doua** ecuatie

$$l_1=\frac{39.7^\circ}{360^\circ}\cdot\lambda=0.110\cdot\lambda$$

$$l_2=\frac{124.2^\circ}{360^\circ}\cdot\lambda=0.345\cdot\lambda$$

$$l_1=\frac{93.4^\circ}{360^\circ}\cdot\lambda=0.259\cdot\lambda$$

$$l_2=\frac{55.8^\circ}{360^\circ}\cdot\lambda=0.155\cdot\lambda$$

Important 4

Calcul puteri

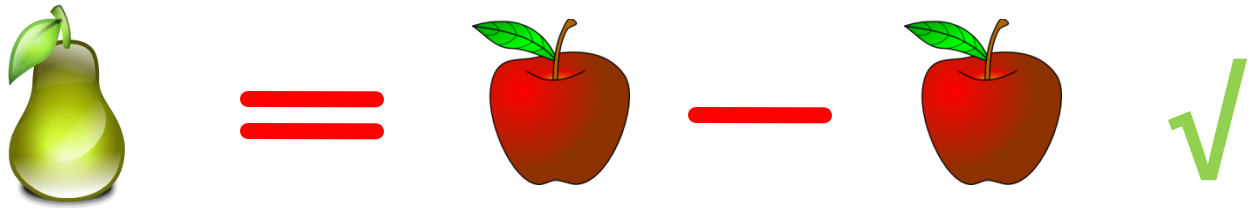

$$\text{Pierderi} = \frac{P_{out}}{P_{in}}$$

$$\text{Pierderi}[\text{dB}] = [-]10 \cdot \log_{10}\left(\frac{P_{out}}{P_{in}}\right)$$

$$\text{Pierderi}[\text{dB}] = [-]10 \cdot \log_{10}\left(\frac{P_{out}}{P_0} \cdot \frac{P_0}{P_{in}}\right) = [-]10 \cdot \left[\log_{10}\left(\frac{P_{out}}{P_0}\right) - \log_{10}\left(\frac{P_{in}}{P_0}\right)\right]$$

$$\text{Pierderi}\,[\text{dB}] = [-]\left(P_{out}[\text{dBm}] - P_{in}[\text{dBm}]\right)$$

Exemple

Problema 1

- Dacă admitanța normalizată este 0.705 – j·0.965, calculați impedanța. (1p)
  - **Notă**. Exceptând situațiile în care în problemă este **specificat altfel**, impedanța de referință se consideră **50Ω**.

$$Y = \frac{1}{Z} \qquad Y_0 = \frac{1}{Z_0} = \frac{1}{50\Omega} = 0.02S$$

$$z = \frac{Z}{Z_0} \qquad y = \frac{Y}{Y_0} = \frac{Z_0}{Z}$$

$$Z = \frac{Z_0}{y} = \frac{50\Omega}{0.705 - j \cdot 0.965} = 24.68\Omega + j \cdot 33.78\Omega$$

Problema 1 (seminar)

- Dacă admitanța normalizată este 0.930 + j·0.745, calculați impedanța. **(1p)**

Problema 2

- Schițați o diagrama Smith (numai cercul exterior şi axele) şi reprezentați punctul corespunzător pentru o **impedanță de referință de 75Ω** şi:
  - o impedanță normalizată de 0.870 – j·0.975 **(1p)**
  - o rezistență de 63 Ω în serie cu o bobină de 0.84nH, la frecvența de 7.4 GHz **(1p)**

Diagrama Smith

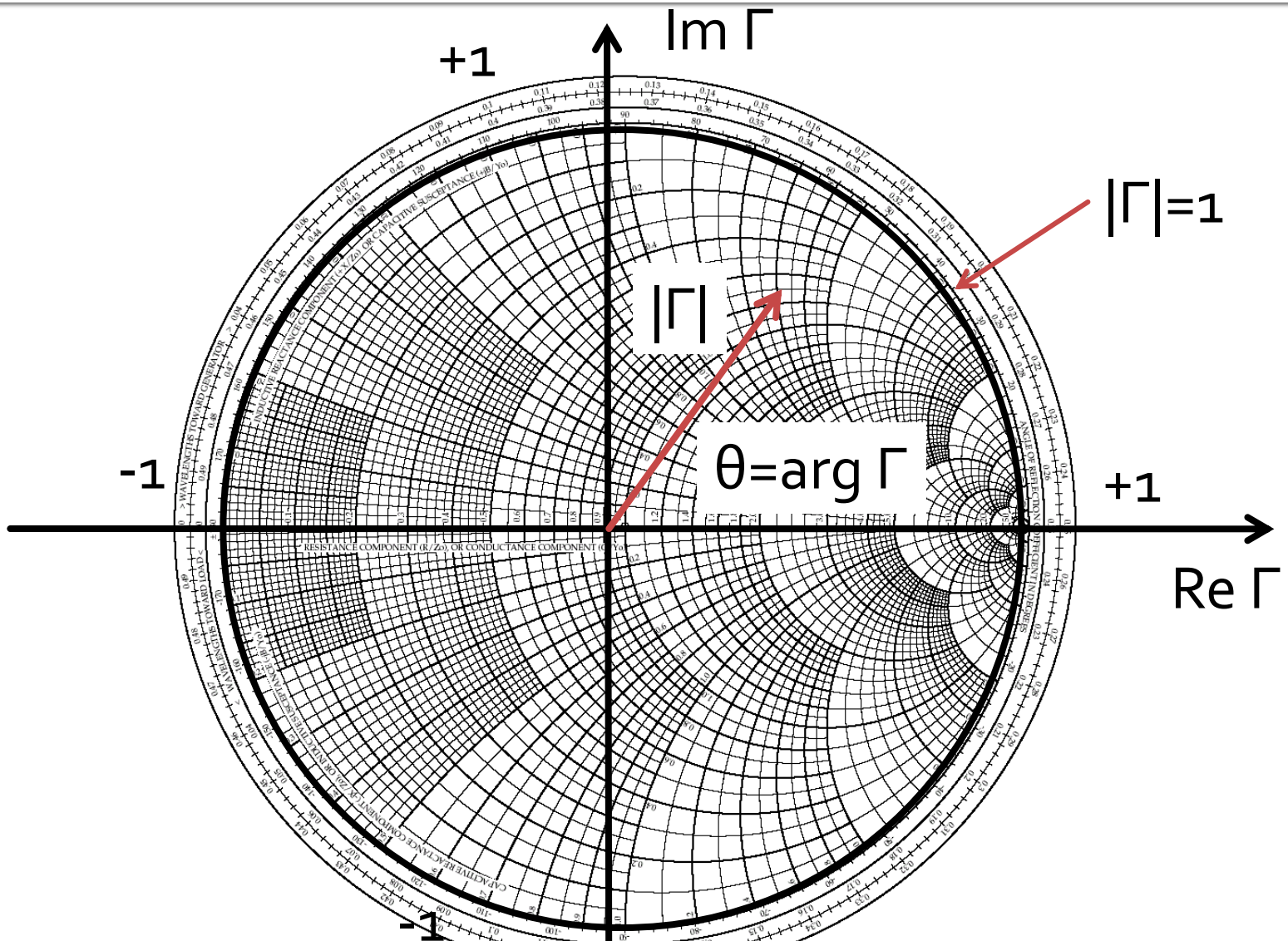

Problema 2

- Schițați o diagrama Smith (numai cercul exterior şi axele) şi reprezentați punctul corespunzător pentru o **impedanță de referință de 75Ω** şi:

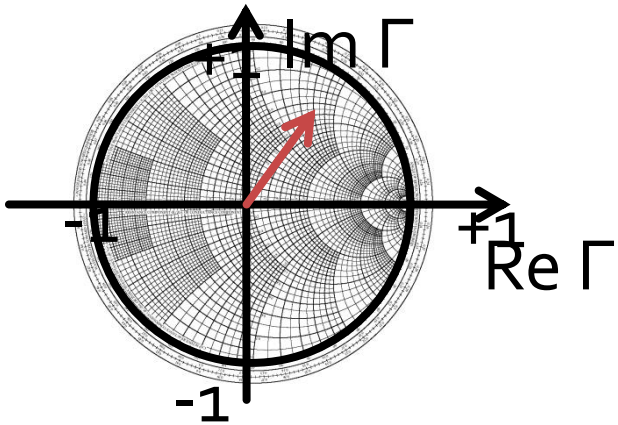

  - o impedanță normalizată de 0.870 – j·0.975 **(1p)**

Γ=?

Problema 2

- Schițați o diagrama Smith (numai cercul exterior şi axele) şi reprezentați punctul corespunzător pentru o **impedanță de referință de 75Ω** şi:
  - o impedanță normalizată de 0.870 – j·0.975 **(1p)**

$$\Gamma = \frac{Z - Z_0}{Z + Z_0} = \frac{z - 1}{z + 1} = \mathrm{Re}\,\Gamma + j \cdot \mathrm{Im}\,\Gamma = |\Gamma| \cdot e^{j \cdot \arg(\Gamma)}$$

$$\Gamma = \frac{z - 1}{z + 1} = \frac{0.870 - j \cdot 0.975 - 1}{0.870 - j \cdot 0.975 + 1} = 0.159 - j \cdot 0.438$$

Reprezentare polara

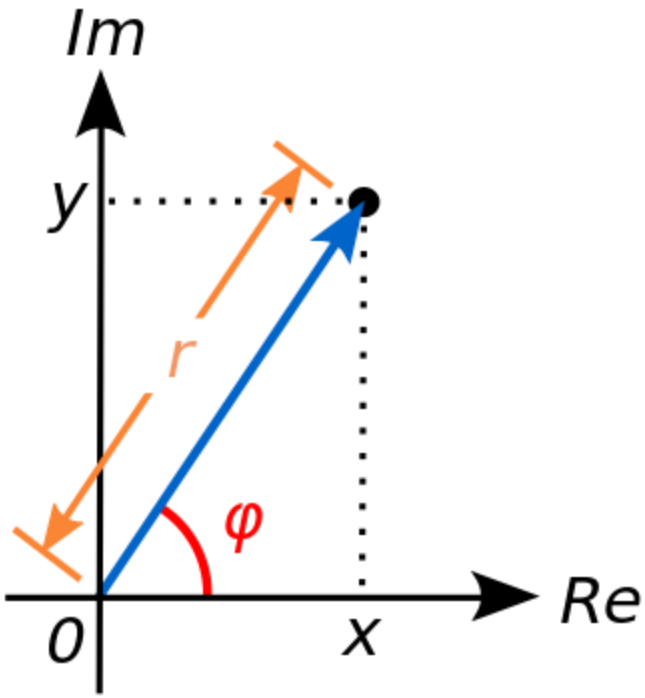

- Reprezentare polara

$$|z| = \sqrt{a^2 + b^2}$$

$$|z| = z \cdot z^*$$

$$\varphi = \arg(z) = \begin{cases} \arctan\left(\frac{b}{a}\right), & a > 0 \\ \arctan\left(\frac{b}{a}\right) + \pi, & a < 0, b \geq 0 \\ \arctan\left(\frac{b}{a}\right) - \pi, & a < 0, b < 0 \\ \frac{\pi}{2}, -\frac{\pi}{2}, nedefinit & a = 0 \end{cases}$$

Problema 2

$$\Gamma = 0.159 - j \cdot 0.438$$

$$|\Gamma| = \sqrt{0.159^2 + 0.438^2} = 0.466$$

$$\arg(\Gamma) = \arctan\left(\frac{-0.438}{0.159}\right) = -1.223\, rad = -70.05°$$

Problema 2

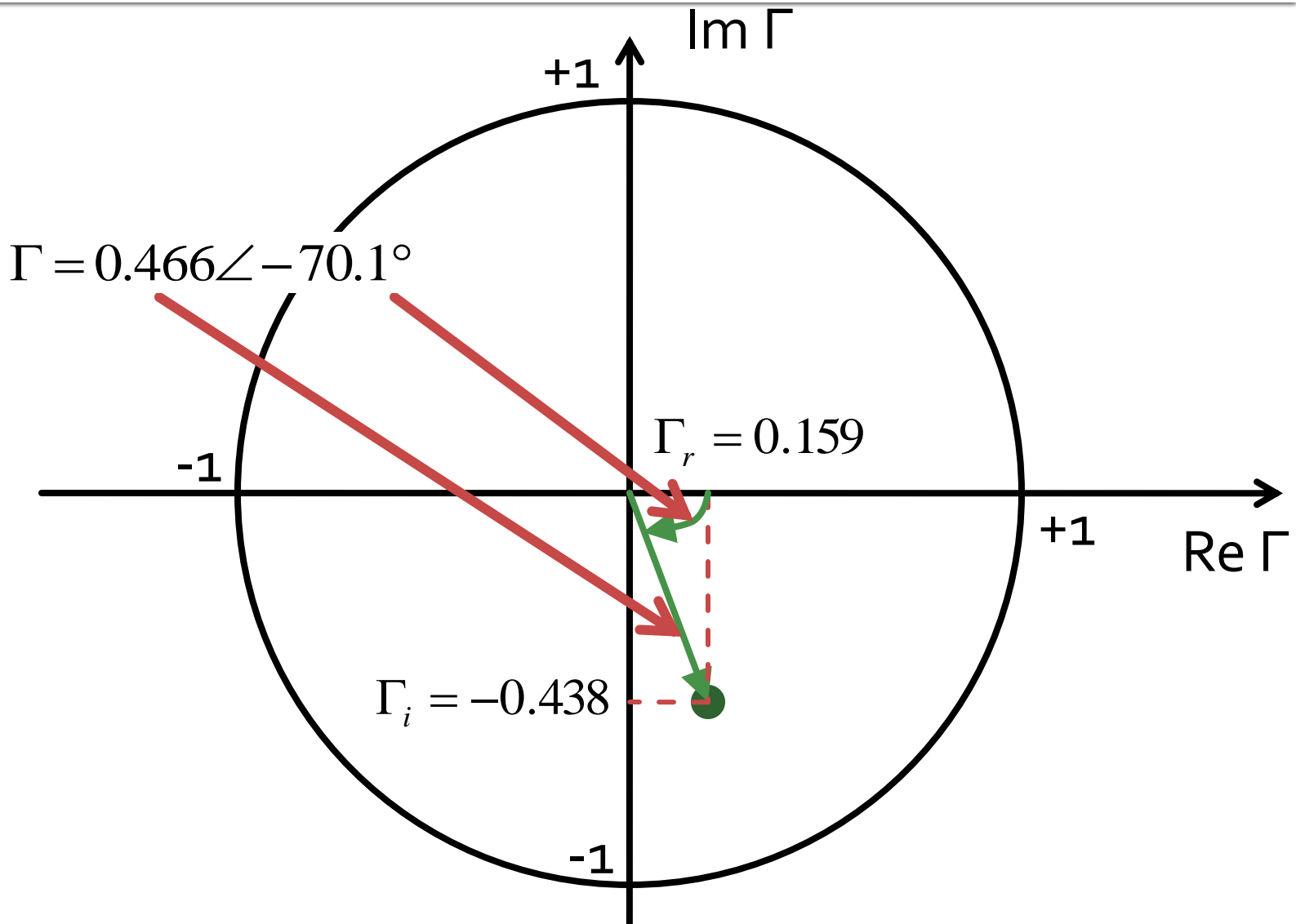

Problema 2

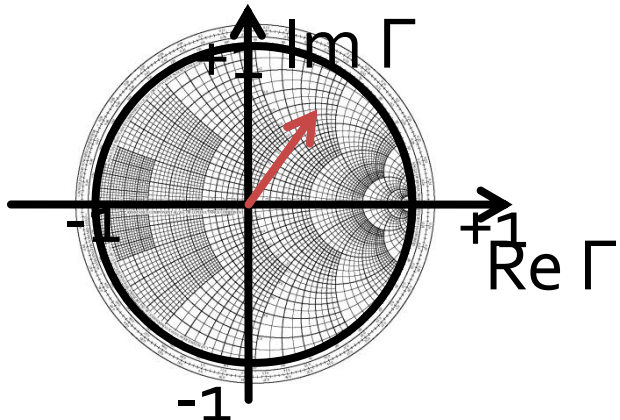

- Schițați o diagrama Smith (numai cercul exterior şi axele) şi reprezentați punctul corespunzător pentru o **impedanță de referință de 75Ω** şi:
  - o rezistență de 63 Ω în serie cu o bobină de 0.84nH, la frecvența de 7.4 GHz **(1p)**

Γ=?

Problema 2

- Schițați o diagrama Smith (numai cercul exterior şi axele) şi reprezentați punctul corespunzător pentru o **impedanță de referință de 75Ω** şi:
  - o rezistență de 63 Ω în serie cu o bobină de 0.84nH, la frecvența de 7.4 GHz **(1p)**

$$\Gamma = \frac{Z - Z_0}{Z + Z_0}$$

$$Z = R + j \cdot \omega \cdot L = R + j \cdot 2\pi \cdot f \cdot L = 63\Omega + j \cdot 2\pi \cdot 7.4 \cdot 10^9 \cdot 0.84 \cdot 10^{-9}$$

$$Z = 63\Omega + j \cdot 39.20\Omega$$

Problema 2

$$\Gamma = \frac{Z - Z_0}{Z + Z_0} = \frac{63\Omega + j \cdot 39.20\Omega - 75\Omega}{63\Omega + j \cdot 39.20\Omega + 75\Omega} = -0.006 + j \cdot 0.286$$

- similar:

$$|\Gamma| = \sqrt{0.006^2 + 0.286^2} = 0.286$$

$$\arg(\Gamma) = \arctan\left(\frac{0.286}{-0.006}\right) + \pi = 1.5911\, rad = 91.17°$$

Problema 2

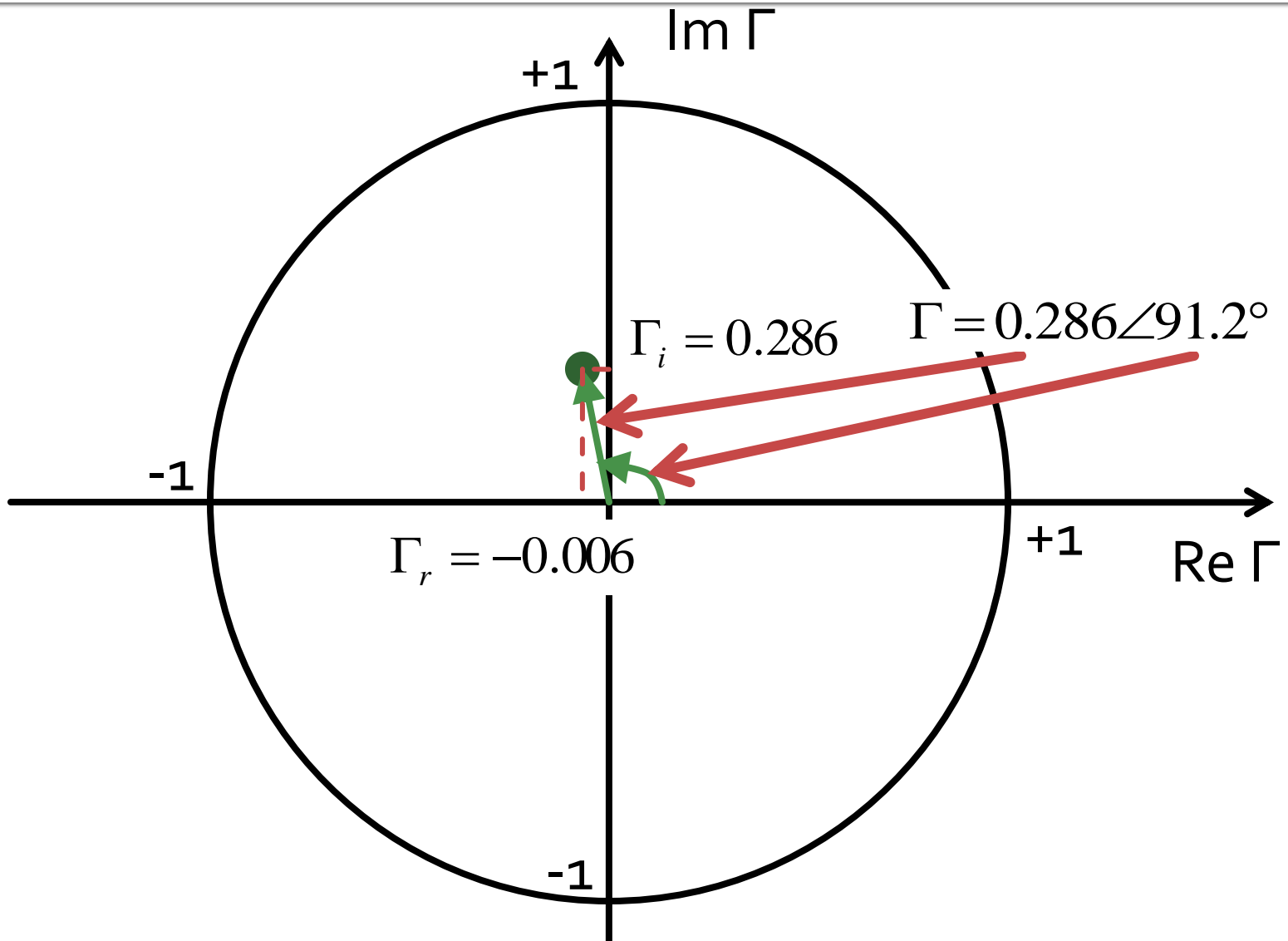

Problema 2 (seminar)

- Schițați o diagrama Smith (numai cercul exterior şi axele) şi reprezentați punctul corespunzător pentru o impedanță de referință de 80Ω şi:
  - o impedanță normalizată de 0.710 – j·1.155 **(1p)**
  - o rezistență de 39 Ω în paralel cu o capacitate de 0.32 pF, la frecvența de 10.0 GHz **(1p)**

Problema 3

- Se aplică un semnal cu puterea de 1.75mW la intrarea unui cuplor fără pierderi caracterizat de un coeficient de cuplaj de 4.1dB şi o izolare de 23.3dB, care are la intrare VSWR = 2.465.
  - Calculați puterea de ieşire (**în dBm**) la portul de ieşire. **(1p)**
  - Proiectați un cuplor în inel ideal care să ofere acelaşi coeficient de cuplaj. **(1p)**

Cuplor directional

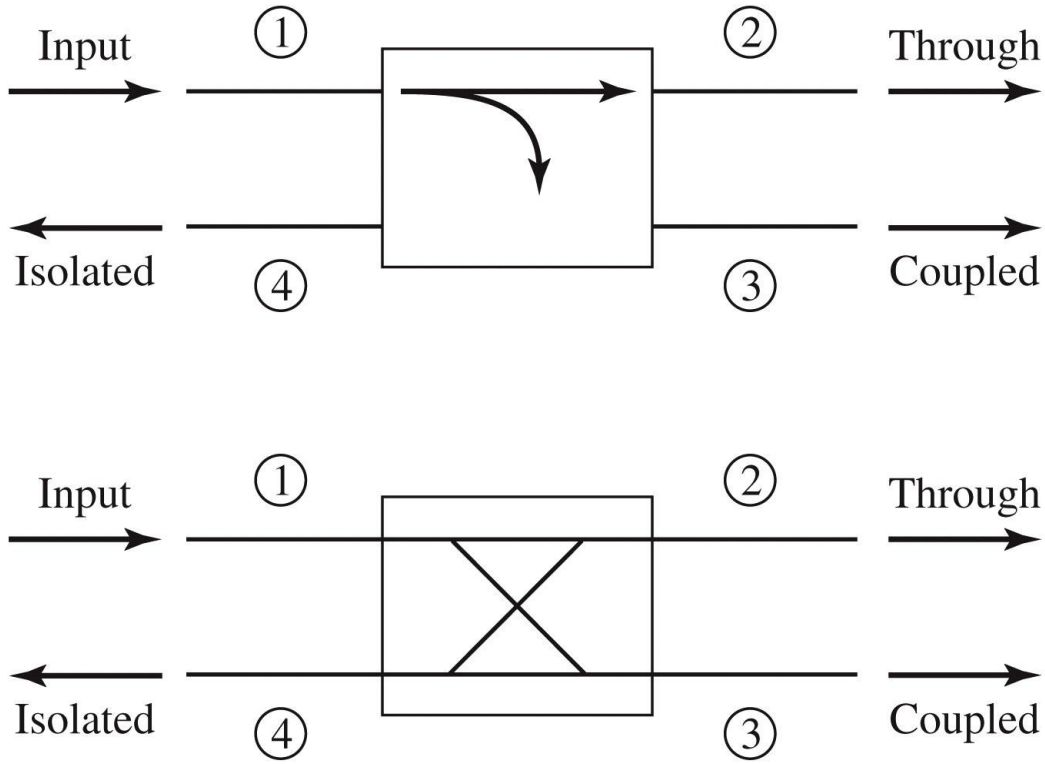

Figure 7.4
© John Wiley & Sons, Inc. All rights reserved.

$$\left|S_{12}\right|^2 = \alpha^2 = 1 - \beta^2$$

$$\left|S_{13}\right|^2 = \beta^2$$

Cuplaj

$$C = 10\log\frac{P_1}{P_3} = -20\cdot\log(\beta)\,[\mathrm{dB}]$$

Directivitate

$$D = 10\log\frac{P_3}{P_4} = 20\cdot\log\left(\frac{\beta}{\left|S_{14}\right|}\right)[\mathrm{dB}]$$

Izolare

$$I = 10\log\frac{P_1}{P_4} = -20\cdot\log\left|S_{14}\right|\,[\mathrm{dB}]$$

$$I = D + C\,,\ \ dB$$

Problema 3

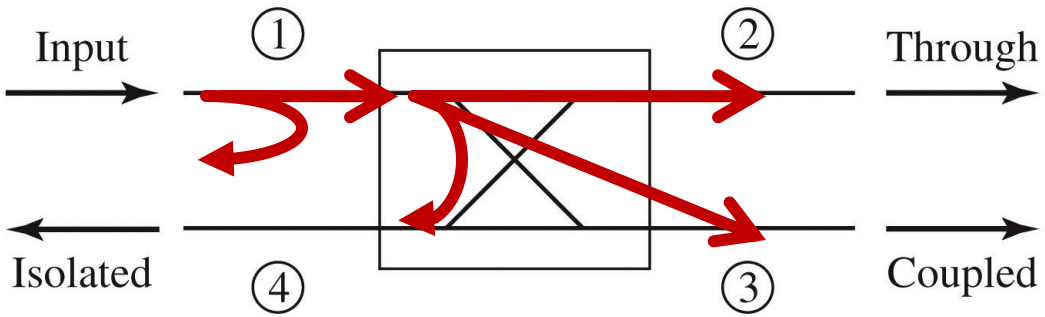

- Cuplor fără pierderi, puterea de intrare se regăseşte în totalitate la:
  - portul de ieşire,
  - portul de cuplaj,
  - portul izolat
  - sau <u>se reflectă</u> la intrare, **inainte** de a intra in cuplor

Problema 3

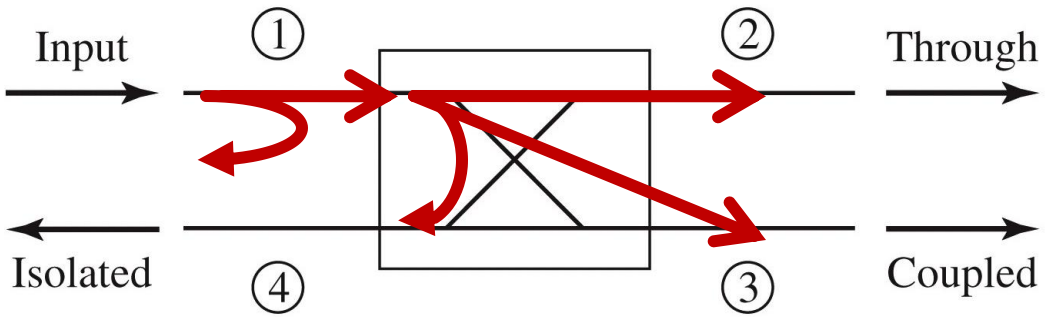

- Puterea reflectata la intrare, **inainte** de a intra in cuplor

$$VSWR = \frac{V_{\max}}{V_{\min}} = \frac{1+|\Gamma|}{1-|\Gamma|} \qquad |\Gamma_{in}| = \frac{VSWR-1}{VSWR+1} = 0.423$$

$$P_{refl} = P_{in} \cdot |\Gamma_{in}|^2 = 1.75mW \cdot 0.423^2 = 0.313mW$$

$$P_1 = P_{in} - P_{refl} = 1.75mW - 0.313mW = 1.437mW$$

Problema 3

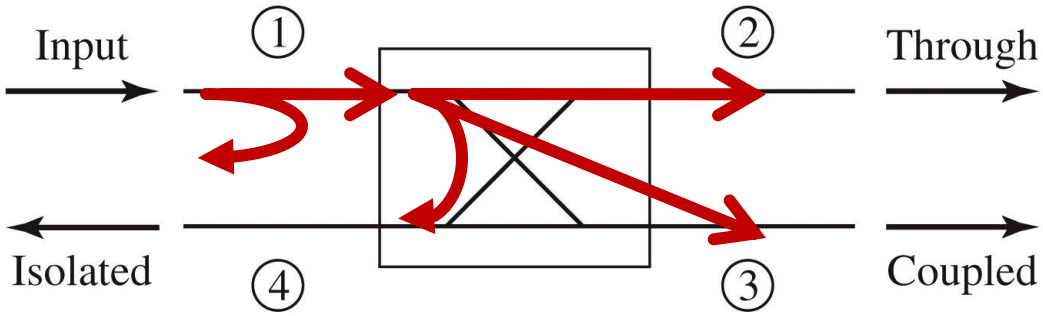

- Puterile transferate spre:
  - portul de cuplaj
  - portul izolat

$$I = 10\log\frac{P_1}{P_4} = -20\cdot\log\left|S_{14}\right|\,[\mathrm{dB}] \qquad C = 10\log\frac{P_1}{P_3} = -20\cdot\log(\beta)\,[\mathrm{dB}]$$

$$P_4 = \frac{P_1}{10^{I[\mathrm{dB}]/10}} = \frac{1.437mW}{213.8} = 0.0067mW \qquad P_3 = \frac{P_1}{10^{C[\mathrm{dB}]/10}} = \frac{1.437mW}{2.57} = 0.559mW$$

$$P_2 = P_1 - P_3 - P_4 = 1.437\,mW - 0.0067\,mW - 0.559\,mW = 0.871\,mW$$

$$P_2[dBm] = 10\cdot\log\frac{P_2[W]}{1mW} = 10\cdot\log 0.871dBm = -0.06dBm$$

Cuplorul în inel

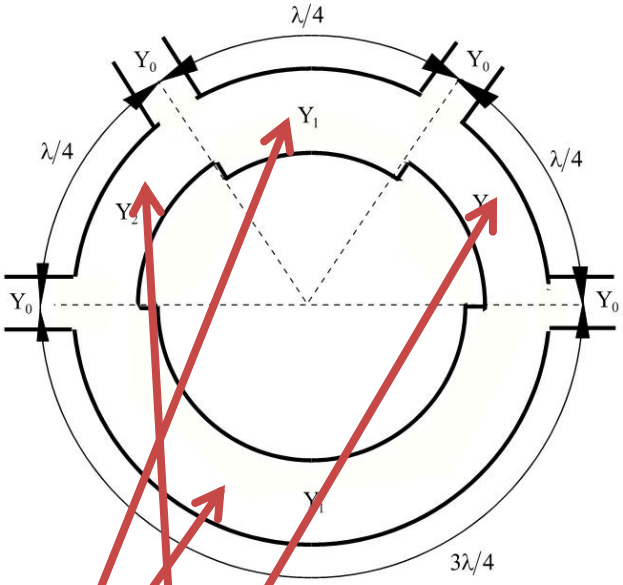

$$y_1^2 + y_2^2 = 1$$

$$C\,[\mathrm{dB}] = -20 \cdot \log(y_1)$$

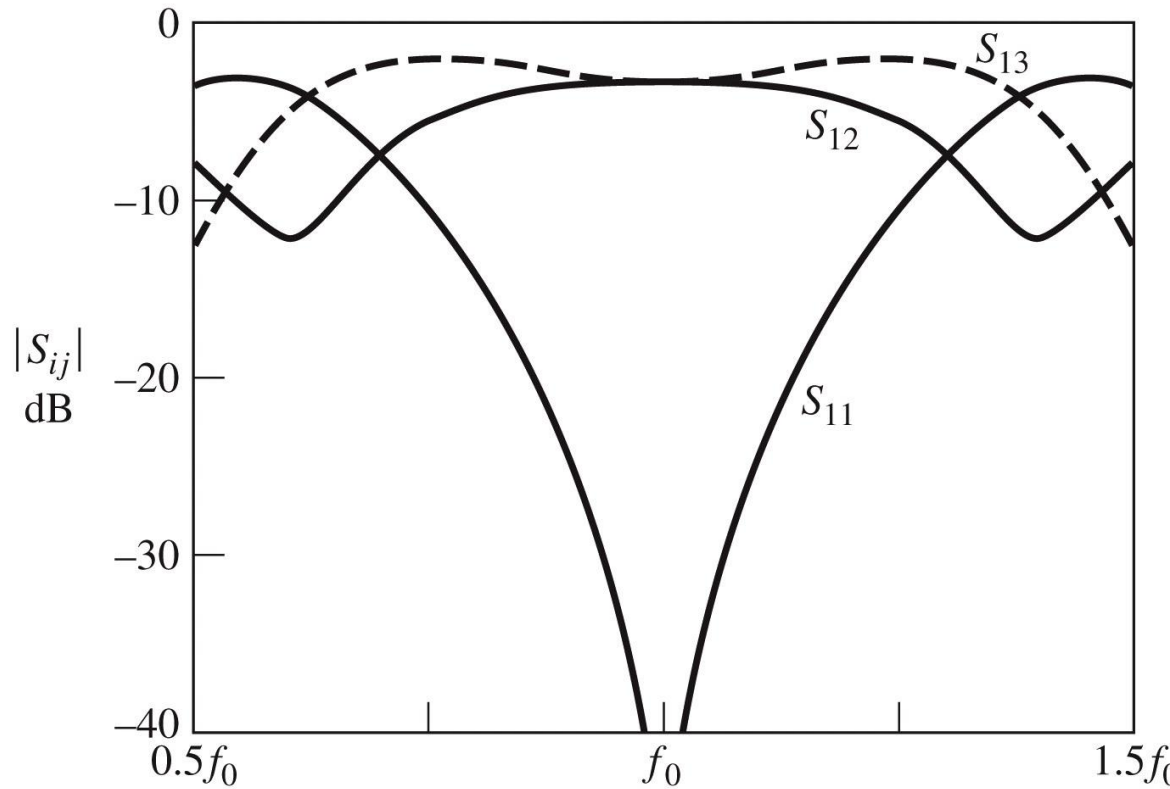

Figure 7.46
© John Wiley & Sons, Inc. All rights reserved.

Problema 3

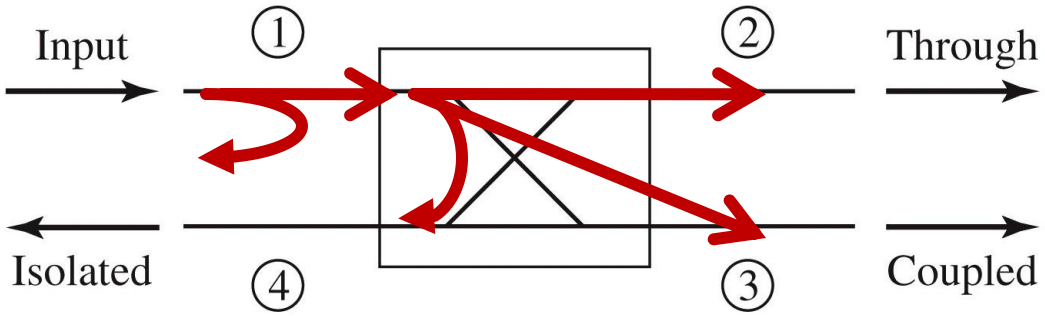

- Proiectarea cuplorului

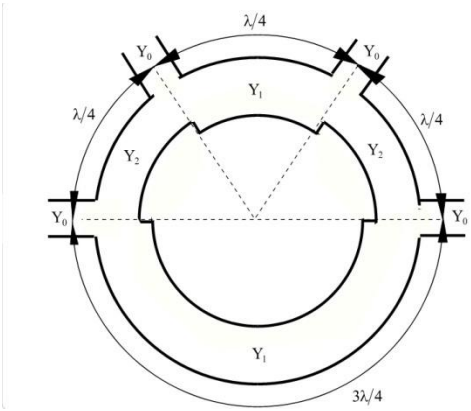

$$y_1 = 10^{-C[\mathrm{dB}]/20} = 0.624$$

$$y_2 = \sqrt{1 - y_1^2} = 0.781$$

$$Z_1 = \frac{Z_0}{y_1} = 80.128\Omega$$

$$Z_2 = \frac{Z_0}{y_2} = 63.986\Omega$$

$$y_1^2 + y_2^2 = 1$$

$$C\,[\mathrm{dB}] = -20 \cdot \log(y_1)$$

Problema 3 (seminar)

- Se aplică un semnal cu puterea de 3.00mW la intrarea unui cuplor fără pierderi caracterizat de un coeficient de cuplaj de 5.2dB şi o izolare de 18.5dB, care are la intrare VSWR = 2.380.
  - Calculați puterea de ieşire (**în dBm**) la portul de ieşire. **(1p)**
  - Proiectați un cuplor în inel ideal care să ofere acelaşi coeficient de cuplaj. **(1p)**

Problema 4

- Calculați factorul de zgomot al circuitului care conține înseriate, în ordinea indicată, următoarele amplificatoare: **(2p)**
  - Amplificator 1: Factor de zgomot 2.1dB, Câştig 8.0dB ,
  - Amplificator 2: Factor de zgomot 2.1dB, Câştig 11.1dB ,
  - Amplificator 3: Factor de zgomot 3.7dB, Câştig 13.8dB .
- Formula lui Friis (**in coordonate liniare!**)

$$F_{cas} = F_1 + \frac{F_2 - 1}{G_1} + \frac{F_3 - 1}{G_1 \cdot G_2} + \frac{F_4 - 1}{G_1 \cdot G_2 \cdot G_3} + \cdots$$

Problema 4

- Formula lui Friis (**in coordonate liniare!**)

$$F_{cas} = F_1 + \frac{F_2 - 1}{G_1} + \frac{F_3 - 1}{G_1 \cdot G_2}$$

$$F_1 = 10^{\frac{F_1[dB]}{10}} = 10^{0.21} = 1.622 \qquad G_1 = 10^{\frac{G_1[dB]}{10}} = 10^{0.8} = 6.310$$

$$F_2 = 10^{\frac{F_2[dB]}{10}} = 10^{0.21} = 1.622 \qquad G_2 = 10^{\frac{G_2[dB]}{10}} = 10^{1.11} = 12.882$$

$$F_3 = 10^{\frac{F_3[dB]}{10}} = 10^{0.37} = 2.344$$

- Atentie la unitati de masura (**toate sunt adimensionale!**)

$$F_{cas} = F_1 + \frac{F_2 - 1}{G_1} + \frac{F_3 - 1}{G_1 \cdot G_2} = 1.737$$

$$F_{cas}[dB] = 10 \cdot \log F_{cas} = 10 \cdot \log(1.737) = 2.398\, dB$$

Problema 4 (seminar)

- Calculați factorul de zgomot al circuitului care conține înseriate, în ordinea indicată, următoarele amplificatoare: **(2p)**
  - Amplificator 1: Factor de zgomot 2.7dB, Câştig 7.3dB ,
  - Amplificator 2: Factor de zgomot 3.1dB, Câştig 11.7dB,
  - Amplificator 3: Factor de zgomot 4.5dB, Câştig 12.1dB.

Problema 5a

- 5a. Parametrii S ai unui tranzistor la frecvența de 0.9 GHz sunt dați în tabelul următor:

S_{11}		S_{12}		S_{21}		S_{22}	
Mag.	Ang.	Mag.	Ang.	Mag.	Ang.	Mag.	Ang.
0.717	-123.4°	0.049	43.9°	12.733	105.2°	0.303	-138.8°

  - Determinați cercurile de stabilitate la intrare şi ieşire. **(1.5p)**
  - Tranzistorul este necondiționat stabil la frecvența de 0.9 GHz? **(0.5p)**
  - Se obține un sistem stabil dacă la ieşire se conectează tranzistorul la 50Ω, iar la intrare sursa cu impedanța de 55Ω este conectată printr-o linie de 50Ω de lungime 0.20λ? **(1p)**
  - Cum se modifică stabilitatea sistemului dacă în urma unei defecțiuni sursa devine:
    - gol? **(0.5p)**
    - scurtcircuit? **(0.5p)**

Problema 5a

- 5a. Parametrii S ai unui tranzistor la frecvența de 0.9 GHz sunt dați în tabelul următor:

S_{11}		S_{12}		S_{21}		S_{22}	
Mag.	Ang.	Mag.	Ang.	Mag.	Ang.	Mag.	Ang.
0.717	-123.4°	0.049	43.9°	12.733	105.2°	0.303	-138.8°

  - Determinați cercurile de stabilitate la intrare şi ieşire. **(1.5p)**

$$C_S = \frac{\left(S_{11} - \Delta \cdot S_{22}^*\right)^*}{\left|S_{11}\right|^2 - \left|\Delta\right|^2} = -1.215 + 2.928 \cdot j$$

$$\left|C_S\right| = 3.170$$

$$R_S = \frac{\left|S_{12} \cdot S_{21}\right|}{\left|\left|S_{11}\right|^2 - \left|\Delta\right|^2\right|} = 2.525$$

Problema 5a

- 5a. Parametrii S ai unui tranzistor la frecvența de 0.9 GHz sunt dați în tabelul următor:

S_{11}		S_{12}		S_{21}		S_{22}	
Mag.	Ang.	Mag.	Ang.	Mag.	Ang.	Mag.	Ang.
0.717	-123.4°	0.049	43.9°	12.733	105.2°	0.303	-138.8°

  - Determinați cercurile de stabilitate la intrare şi ieşire. **(1.5p)**

$$C_L = \frac{\left(S_{22} - \Delta \cdot S_{11}^*\right)^*}{\left|S_{22}\right|^2 - \left|\Delta\right|^2} = 0.521 - 3.105 \cdot j$$

$$\left|C_L\right| = 3.149$$

$$R_L = \frac{\left|S_{12} \cdot S_{21}\right|}{\left|\left|S_{22}\right|^2 - \left|\Delta\right|^2\right|} = 3.562$$

Problema 5a

- 5a. Parametrii S ai unui tranzistor la frecvența de 0.9 GHz sunt dați în tabelul următor:

S_{11}		S_{12}		S_{21}		S_{22}	
Mag.	Ang.	Mag.	Ang.	Mag.	Ang.	Mag.	Ang.
0.717	-123.4°	0.049	43.9°	12.733	105.2°	0.303	-138.8°

  - Tranzistorul este necondiționat stabil la frecvența de 0.9 GHz? **(0.5p)**
- Doua metode
  - utilizare cercuri de stabilitate
  - utilizarea conditiilor analitice de stabilitate

Problema 5a

- 5a. Parametrii S ai unui tranzistor la frecvența de 0.9 GHz sunt dați în tabelul următor:

S_{11}		S_{12}		S_{21}		S_{22}	
Mag.	Ang.	Mag.	Ang.	Mag.	Ang.	Mag.	Ang.
0.717	-123.4°	0.049	43.9°	12.733	105.2°	0.303	-138.8°

  - Tranzistorul este necondiționat stabil la frecvența de 0.9 GHz? **(0.5p)**
- Doua metode
  - **utilizare cercuri de stabilitate**
  - utilizarea conditiilor analitice de stabilitate

$$\begin{cases} \left| |C_S| - R_S \right| = 0.645 > 1 \quad FALS \\ |S_{22}| = 0.303 < 1 \end{cases}$$

$$\begin{cases} \left| |C_L| - R_L \right| = 0.413 > 1 \quad FALS \\ |S_{11}| = 0.717 < 1 \end{cases}$$

Problema 5a

- 5a. Parametrii S ai unui tranzistor la frecvența de 0.9 GHz sunt dați în tabelul următor:

S_{11}		S_{12}		S_{21}		S_{22}	
Mag.	Ang.	Mag.	Ang.	Mag.	Ang.	Mag.	Ang.
0.717	-123.4°	0.049	43.9°	12.733	105.2°	0.303	-138.8°

  - Tranzistorul este necondiționat stabil la frecvența de 0.9 GHz? **(0.5p)**
- Doua metode
  - utilizare cercuri de stabilitate
  - **utilizarea conditiilor analitice de stabilitate**

$$|S_{11}| = 0.717 < 1 \qquad |S_{22}| = 0.303 < 1$$

$$\Delta = S_{11} \cdot S_{22} - S_{12} \cdot S_{21} \qquad |\Delta| = 0.517 < 1$$

$$K = \frac{1 - |S_{11}|^2 - |S_{22}|^2 + |\Delta|^2}{2 \cdot |S_{12} \cdot S_{21}|} = 0.530 > 1 \quad FALS$$

Problema 5a

- 5a. Parametrii S ai unui tranzistor la frecvența de 0.9 GHz sunt dați în tabelul următor:

S_{11}		S_{12}		S_{21}		S_{22}	
Mag.	Ang.	Mag.	Ang.	Mag.	Ang.	Mag.	Ang.
0.717	-123.4°	0.049	43.9°	12.733	105.2°	0.303	-138.8°

  - Se obține un sistem stabil dacă la ieşire se conectează tranzistorul la 50Ω, iar la intrare sursa cu impedanța de 55Ω este conectată printr-o linie de 50Ω de lungime 0.20λ? **(1p)**
- Conectare la iesire la 50Ω, coeficient de reflexie la iesire egal cu S22,

$$\left|S_{22}\right| = 0.303 < 1$$

- La iesire avem indeplinita relatia de stabilitate

Problema 5a

- 5a. Parametrii S ai unui tranzistor la frecvența de 0.9 GHz sunt dați în tabelul următor:

S_{11}		S_{12}		S_{21}		S_{22}	
Mag.	Ang.	Mag.	Ang.	Mag.	Ang.	Mag.	Ang.
0.717	-123.4°	0.049	43.9°	12.733	105.2°	0.303	-138.8°

  - Se obține un sistem stabil dacă la ieşire se conectează tranzistorul la 50Ω, iar la intrare sursa cu impedanța de 55Ω este conectată printr-o linie de 50Ω de lungime 0.20λ? **(1p)**
- Conectare la intrare, la nivelul tranzitiei sursa/linie apare dezadaptare, apare un coeficient de reflexie,

$$\Gamma_0 = \frac{Z - Z_0}{Z + Z_0} = \frac{55\Omega - 50\Omega}{55\Omega + 50\Omega} = 0.048$$

- Prin linia de lungime 0.20λ, la nivelul intrarii in tranzistor acest coeficient de reflexie devine:

$$\Gamma_s = \Gamma_0 \cdot e^{-2j\cdot\beta\cdot l} = \Gamma_0 \cdot e^{-2j\cdot\frac{2\pi}{\lambda}\cdot l}$$

Problema 5a

- 5a. Parametrii S ai unui tranzistor la frecvența de 0.9 GHz sunt dați în tabelul următor:

S_{11}		S_{12}		S_{21}		S_{22}	
Mag.	Ang.	Mag.	Ang.	Mag.	Ang.	Mag.	Ang.
0.717	-123.4°	0.049	43.9°	12.733	105.2°	0.303	-138.8°

  - Se obține un sistem stabil dacă la ieşire se conectează tranzistorul la 50Ω, iar la intrare sursa cu impedanța de 55Ω este conectată printr-o linie de 50Ω de lungime 0.20λ? **(1p)**

- Prin linia de lungime 0.20λ, la nivelul intrarii in tranzistor acest coeficient de reflexie devine:

$$\Gamma_s = \Gamma_0 \cdot e^{-2j\cdot\beta\cdot l} = \Gamma_0 \cdot e^{-2j\cdot\frac{2\pi}{\lambda}\cdot l}$$

$$\Gamma_s = \Gamma_0 \cdot e^{-2j\cdot\frac{2\pi}{\lambda}\cdot l} = 0.048\cdot\left[\cos(-4\pi\cdot 0.20) + j\cdot\sin(-4\pi\cdot 0.20)\right]$$

$$\Gamma_s = -0.039 - j\cdot 0.028$$

Problema 5a

- 5a. Parametrii S ai unui tranzistor la frecvența de 0.9 GHz sunt dați în tabelul următor:

S_{11}		S_{12}		S_{21}		S_{22}	
Mag.	Ang.	Mag.	Ang.	Mag.	Ang.	Mag.	Ang.
0.717	-123.4°	0.049	43.9°	12.733	105.2°	0.303	-138.8°

  - Se obține un sistem stabil dacă la ieşire se conectează tranzistorul la 50Ω, iar la intrare sursa cu impedanța de 55Ω este conectată printr-o linie de 50Ω de lungime 0.20λ? **(1p)**

- Distanta dintre acest punct (Γ_s) si centrul cecului de stabilitate

$$\left|\Gamma_S - C_S\right| = 3.182 > R_S = 2.525$$

  - deci punctul Γ_s este in **exteriorul** cercului de stabilitate
  - Centrul diagramei Smith este un punct de stabilitate si se gaseste in **exteriorul** cercului de stabilitate

$$\left|C_S\right| = 3.170 > R_S = 2.525$$

- Rezulta ca punctul Γ_s este **punct de stabilitate**

Problema 5a

- 5a. Parametrii S ai unui tranzistor la frecvența de 0.9 GHz sunt dați în tabelul următor:

S_{11}		S_{12}		S_{21}		S_{22}	
Mag.	Ang.	Mag.	Ang.	Mag.	Ang.	Mag.	Ang.
0.717	-123.4°	0.049	43.9°	12.733	105.2°	0.303	-138.8°

  - Cum se modifică stabilitatea sistemului dacă în urma unei defecțiuni sursa devine:
    - gol? **(0.5p)**
    - scurtcircuit? **(0.5p)**

- Cu sursa in gol sau scurtcircuit, tranzistorul este conectat cu o sectiune de linie de 50Ω la gol sau scurtcircuit, ca urmare impedanta vazuta de tranzistor la intrare este
    - gol $$Z_S = -j \cdot Z_0 \cdot \cot \beta \cdot l = -j \cdot 50\Omega \cdot \cot(2\pi \cdot 0.20)$$
    - scurtcircuit $$Z_S = j \cdot Z_0 \cdot \tan \beta \cdot l = j \cdot 50\Omega \cdot \tan(2\pi \cdot 0.20)$$

Problema 5a

- 5a. Parametrii S ai unui tranzistor la frecvența de 0.9 GHz sunt dați în tabelul următor:

S_{11}		S_{12}		S_{21}		S_{22}	
Mag.	Ang.	Mag.	Ang.	Mag.	Ang.	Mag.	Ang.
0.717	-123.4°	0.049	43.9°	12.733	105.2°	0.303	-138.8°

  - Cum se modifică stabilitatea sistemului dacă în urma unei defecțiuni sursa devine:
    - gol? **(0.5p)**
    - scurtcircuit? **(0.5p)**
- Similar cu situatia anterioara calculam coeficientul de reflexie si pozitionarea acestuia fata de cercul de stabilitate

$$\Gamma_S = \frac{Z_S - Z_0}{Z_S + Z_0}$$

  - gol $\Gamma_S = 0.809 + j \cdot 0.588$ $\quad |\Gamma_S - C_S| = 3.094 > R_S = 2.525$
  - scurtcircuit $\Gamma_S = -0.809 - j \cdot 0.588$ $\quad |\Gamma_S - C_S| = 3.539 > R_S = 2.525$

Problema 5a (seminar)

- Parametrii S ai unui tranzistor la frecvența de 0.8 GHz sunt dați în tabelul următor:

S_{11}		S_{12}		S_{21}		S_{22}	
Mag.	Ang.	Mag.	Ang.	Mag.	Ang.	Mag.	Ang.
0.732	-115.8°	0.046	45.4°	13.834	109.6°	0.302	-132.4°

  - Determinați cercurile de stabilitate la intrare şi ieşire. **(1.5p)**
  - Tranzistorul este necondiționat stabil la frecvența de 0.8 GHz? **(0.5p)**
  - Se obține un sistem stabil dacă la ieşire se conectează tranzistorul la 50Ω, iar la intrare sursa cu impedanța de 64Ω este conectată printr-o linie de 50Ω de lungime 0.10λ? **(1p)**
  - Cum se modifică stabilitatea sistemului dacă în urma unei defecțiuni sursa devine:
    - gol? **(0.5p)**
    - scurtcircuit? **(0.5p)**

Contact

- Laboratorul de microunde si optoelectronica
- http://rf-opto.etti.tuiasi.ro
- rdamian@etti.tuiasi.ro